Actividad individual: ¿Qué es?

Elaborada por María del Carmen Corona Corona y SandraSaitz

Nombre_____Grupo___ Fecha____

I. Observa las siguientes imágenes y tacha la opción correcta:

¿Qué es?	átomo	molécula	célula	tejido	órgano	sistema	individuo
1 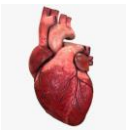							
2 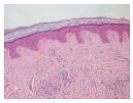							
3 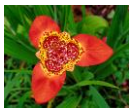							
4 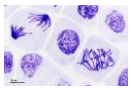							
5 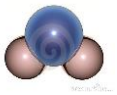							

II. Con tus propias palabras define cada una de las opciones que elegiste.

1.

2.

3.

4.

5.